4.

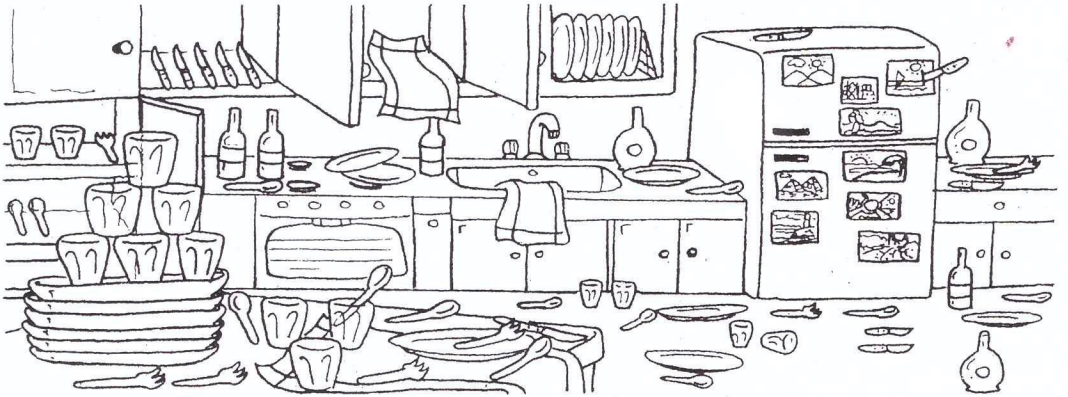

Schau das Bild an und beantworte die Fragen!
Wie viele … gibt es? Es gibt …

1. 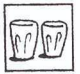 Wie viele Gläser gibt es?
Es gibt _____

2. 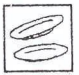 _____
_____

3. 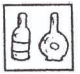 _____
_____

4. 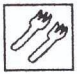 _____
_____

5. 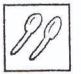 _____
_____

6. 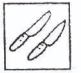 _____
_____

7. 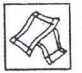 _____
_____

8. 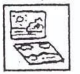 _____
_____